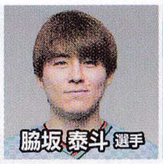

分数÷整数の意味

前半

$\frac{3}{5}$Lのむぎ茶を，２人で等しく分けます。１人あたりのむぎ茶は何Lになるでしょうか。

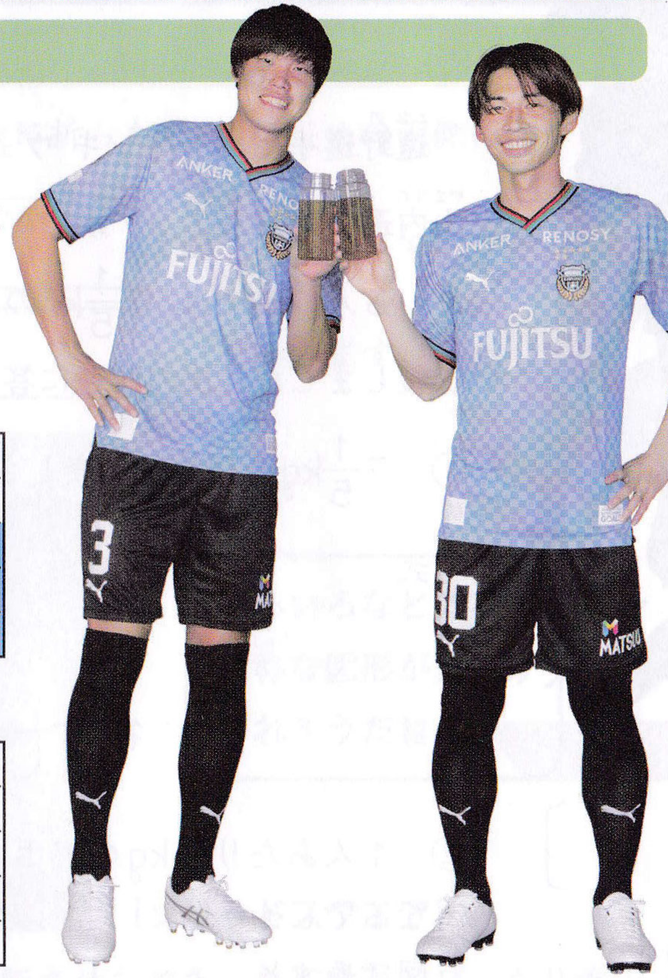

図で表すと，

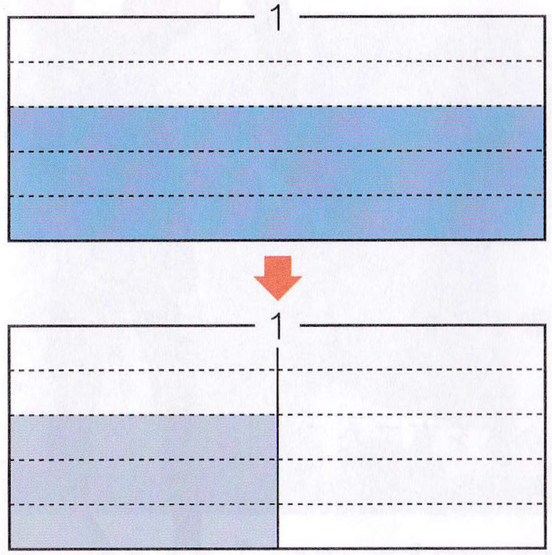

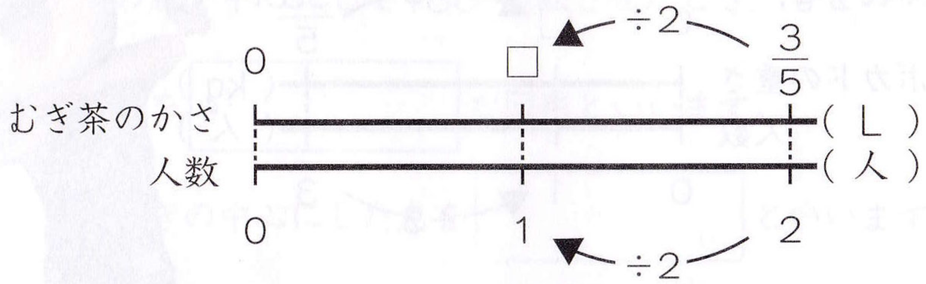

1Lを5等分したものを，さらに2等分すると，

5×□＝□ 等分になる。

$\frac{3}{5}\div 2=\frac{3}{5\times\square}=\frac{3}{\square}$　　1人分は □ L

後半

ゼ ヒカルド選手は，粘土（ねんど）を$\frac{4}{7}$kg持っています。この粘土を３人で等分すると，１人分は何kgになるでしょうか。

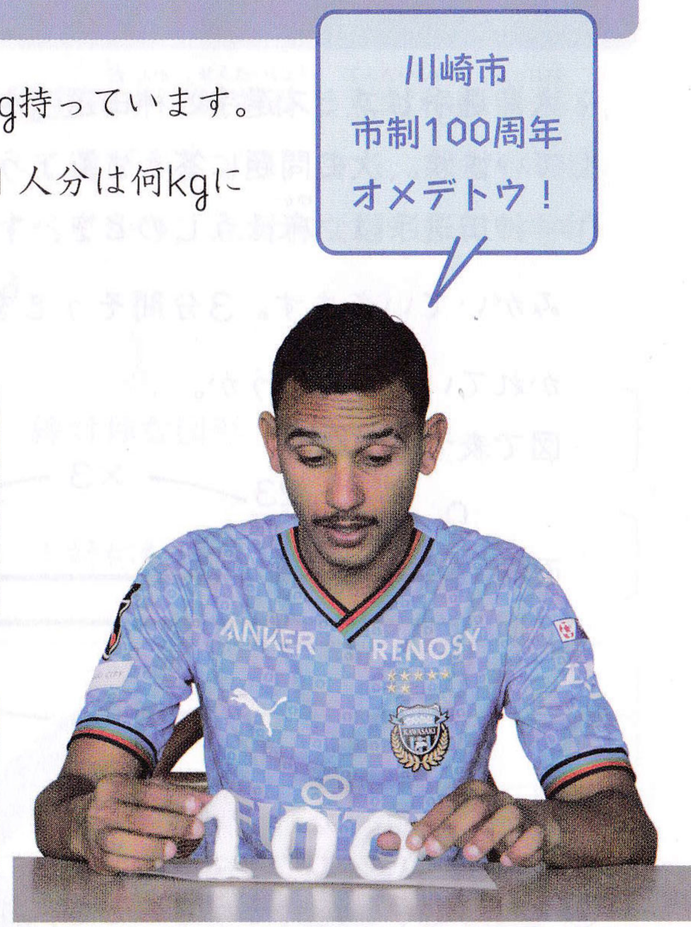

図で表すと，

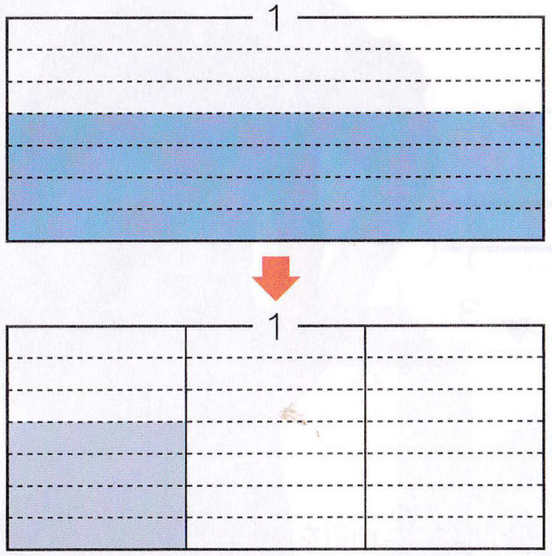

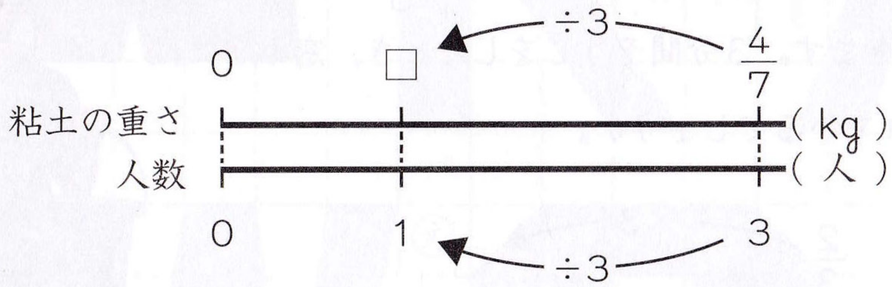

1kgを7等分したものを，さらに3等分すると，

7×□＝□ 等分になる。

$\frac{4}{7}\div 3=\frac{4}{7\times\square}=\frac{4}{\square}$　　1人分は □ kg